Titre du problème : **La course dans la forêt**

Un coureur prend le départ de la course et doit rejoindre l'arrivée en se déplaçant de manière horizontale ou verticale, sans utiliser la diagonale et évitant les obstacles.

Départ 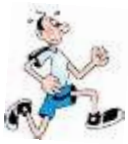		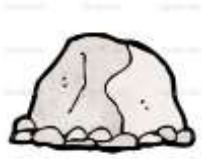	
	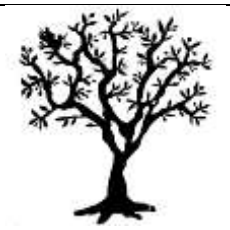		
		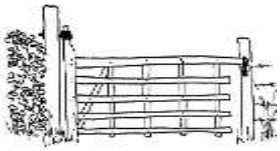	**Arrivée**

Trouve au moins 6 chemins que peut emprunter le coureur et code-les avec des flèches dans la bande quadrillée proposée.